DATA Italiano 14 3 (Marzo)

DATA inglese: 3 14

mese giorno

PI GRECO MANDALA

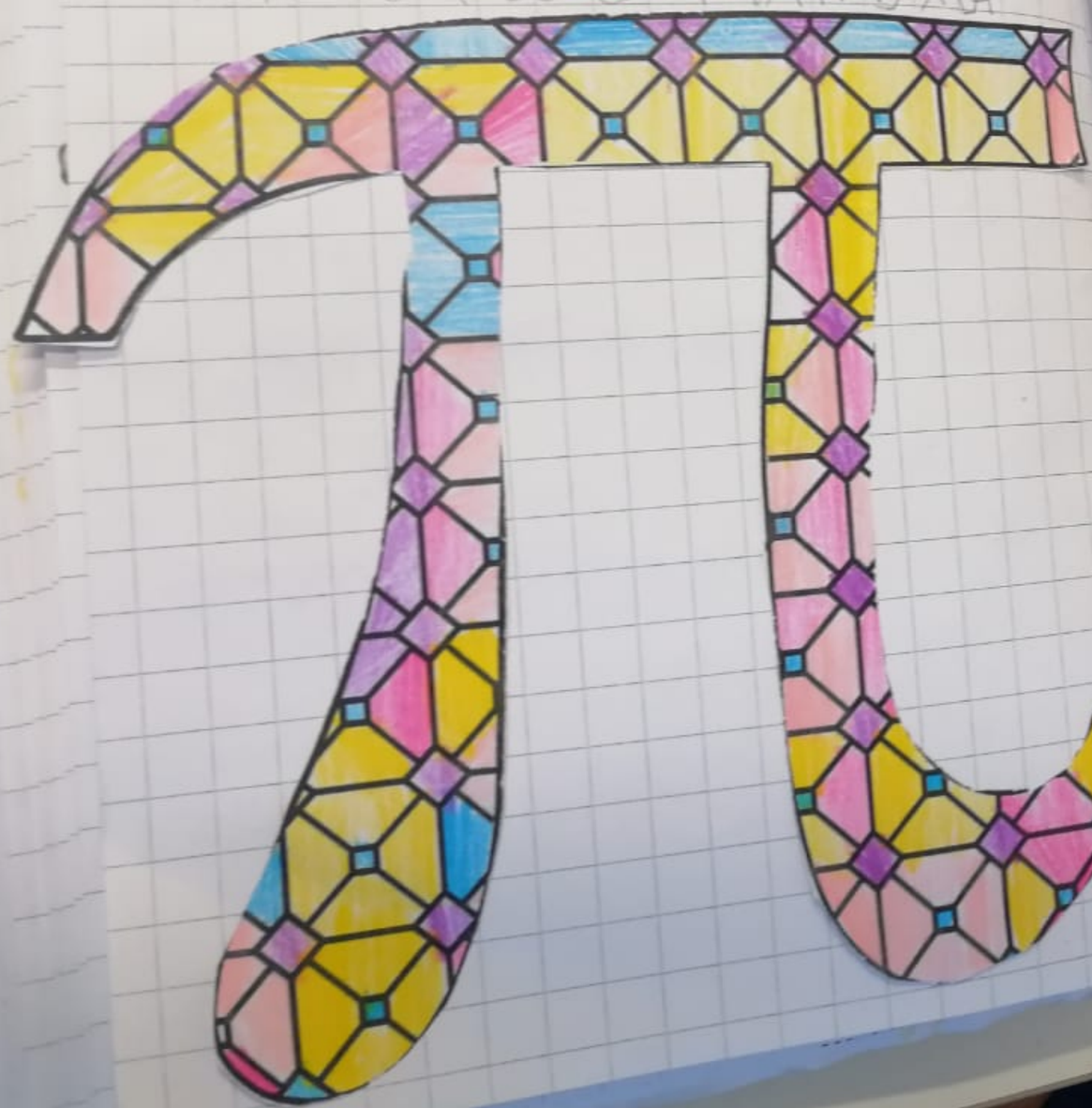

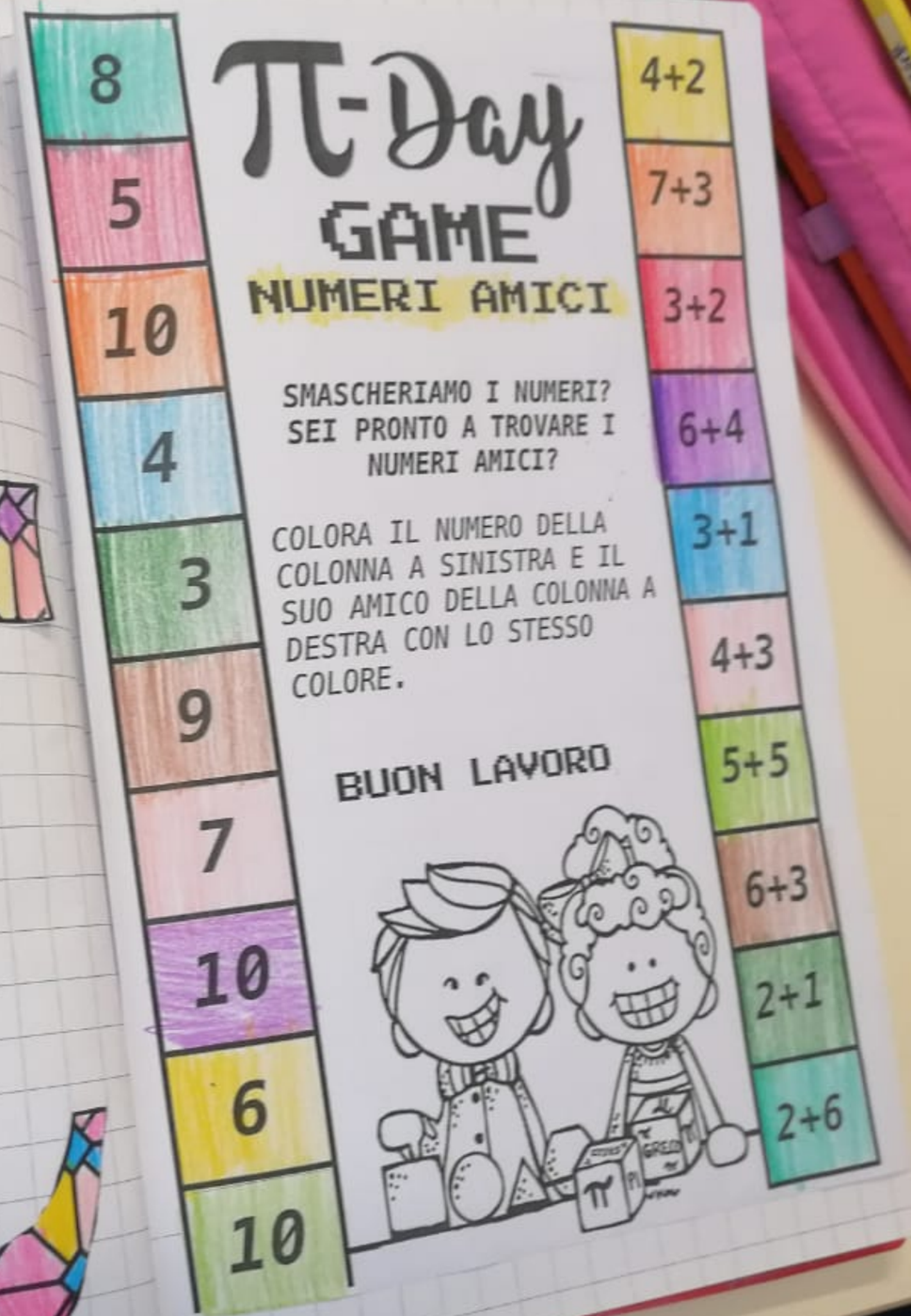

π-Day GAME

NUMERI AMICI

SMASCHERIAMO I NUMERI?
SEI PRONTO A TROVARE I NUMERI AMICI?

COLORA IL NUMERO DELLA COLONNA A SINISTRA E IL SUO AMICO DELLA COLONNA A DESTRA CON LO STESSO COLORE.

BUON LAVORO

8	4+2
5	7+3
10	3+2
4	6+4
3	3+1
9	4+3
7	5+5
10	6+3
6	2+1
10	2+6

π-Day GAME

NUMERI AMICI

8	4+2
5	7+3
10	3+2
4	6+4
3	3+1
9	4+3
7	5+5
10	6+3
6	2+1
10	2+6

SMASCHERIAMO I NUMERI?
SEI PRONTO A TROVARE I NUMERI AMICI?

COLORA IL NUMERO DELLA COLONNA A SINISTRA E IL SUO AMICO DELLA COLONNA A DESTRA CON LO STESSO COLORE.

BUON LAVORO

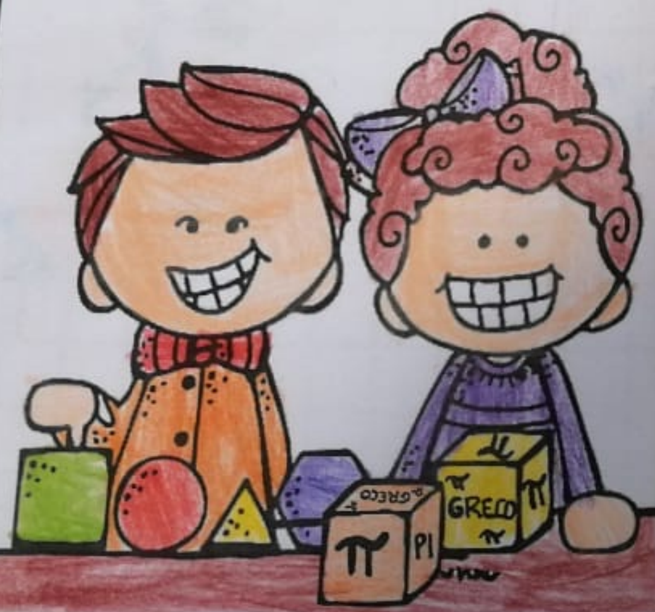

Pi Greco Mandala

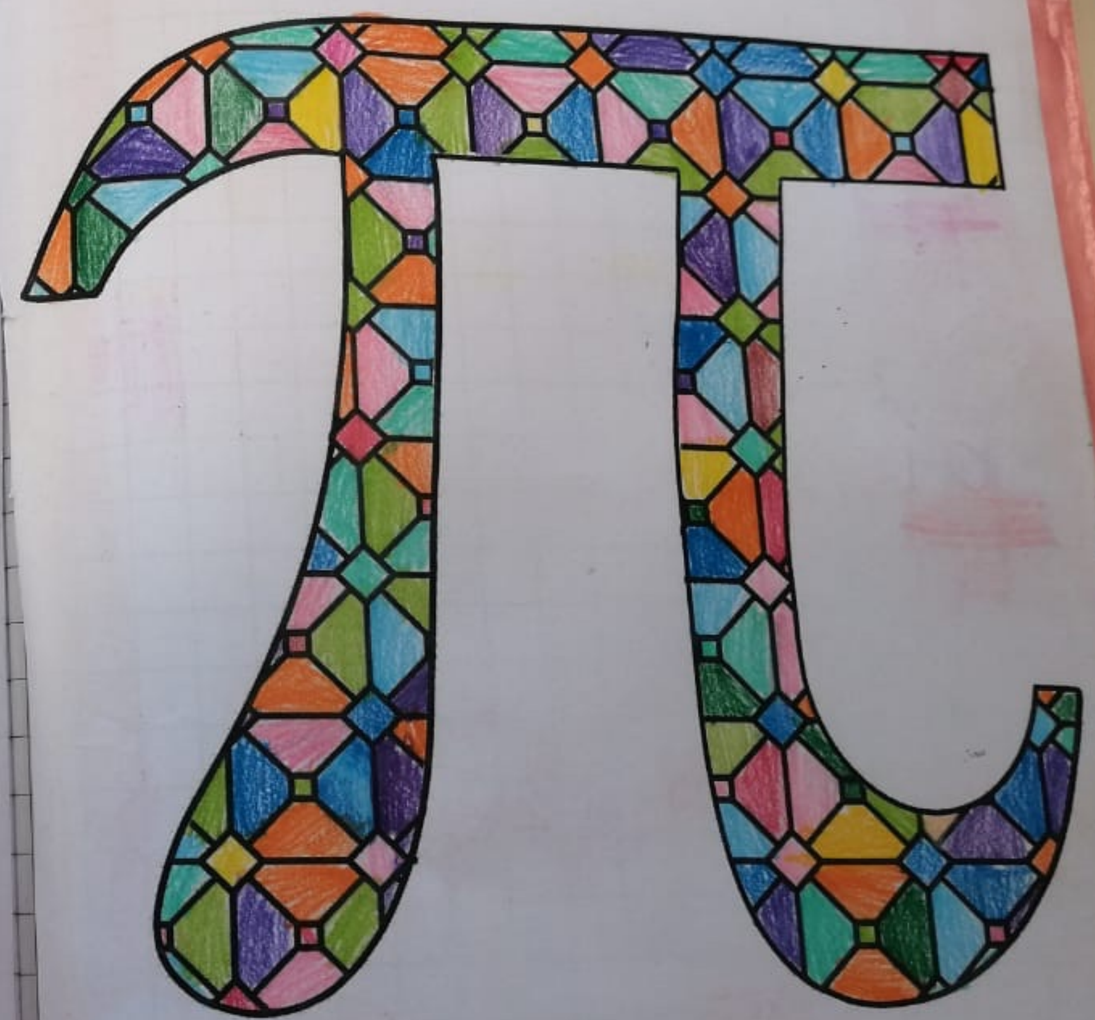

HAPPY PI π DAY

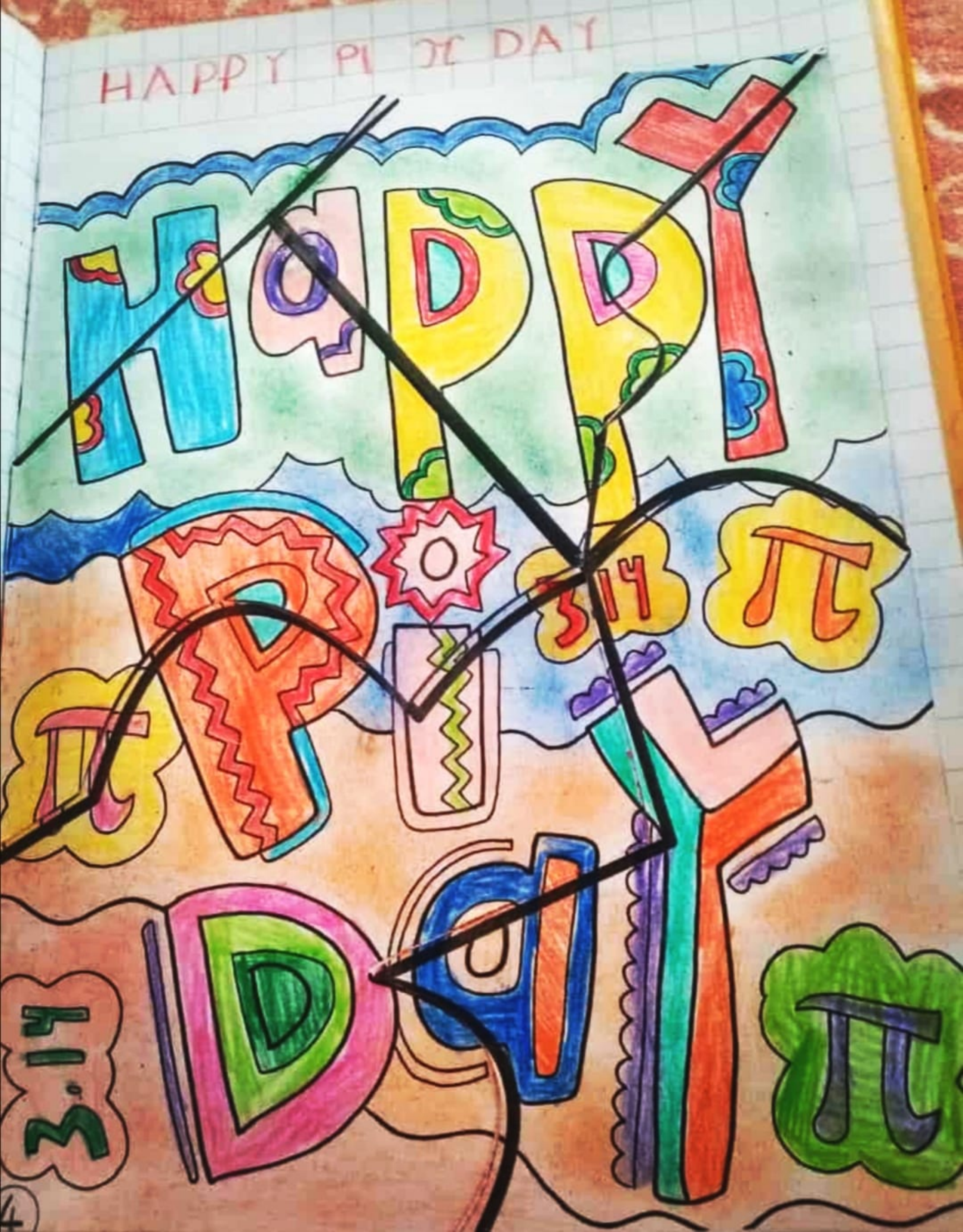

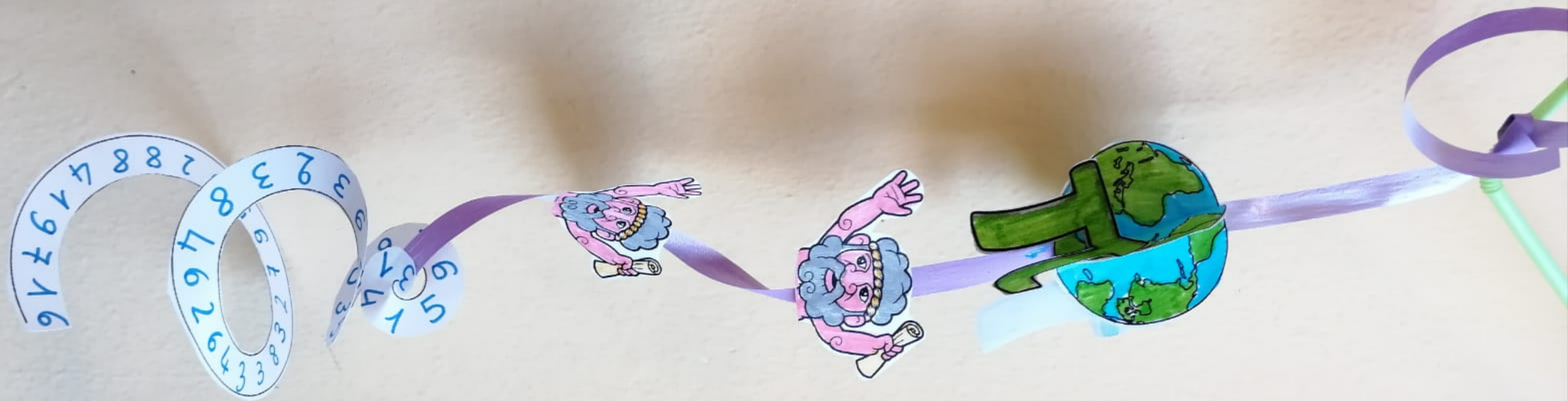

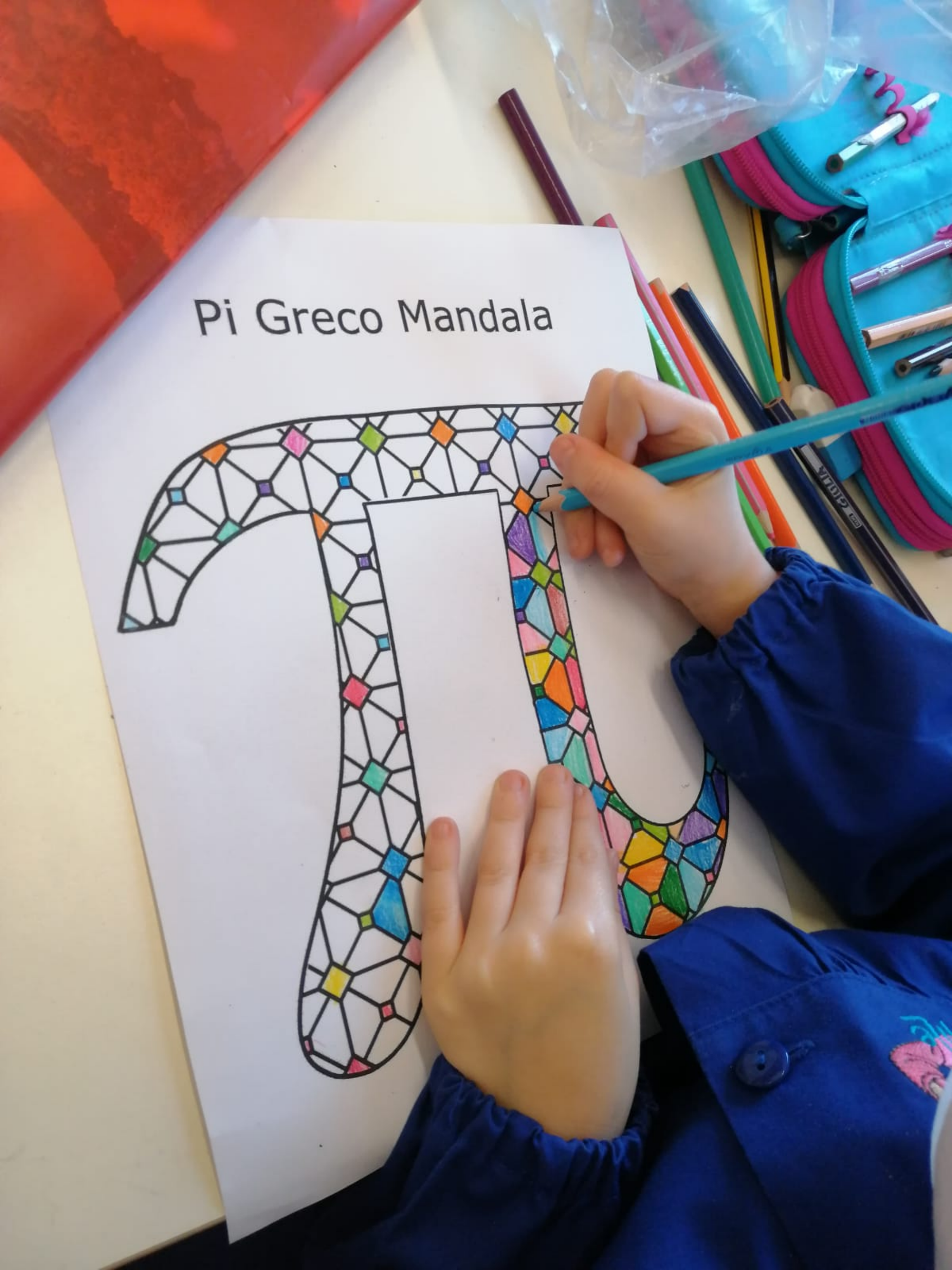
Pi Greco Mandala

Terlizzi 15 Marzo 2022

Martedì ☀ Inverno PACE ✳

π PI GRECO

Ieri è stata la GIORNATA della MATEMATICA, detta anche PI GRECO DAY.

pi greco π e una lettera greca e vale 3,14 (indica numero contro, ma le cifre se infinite)

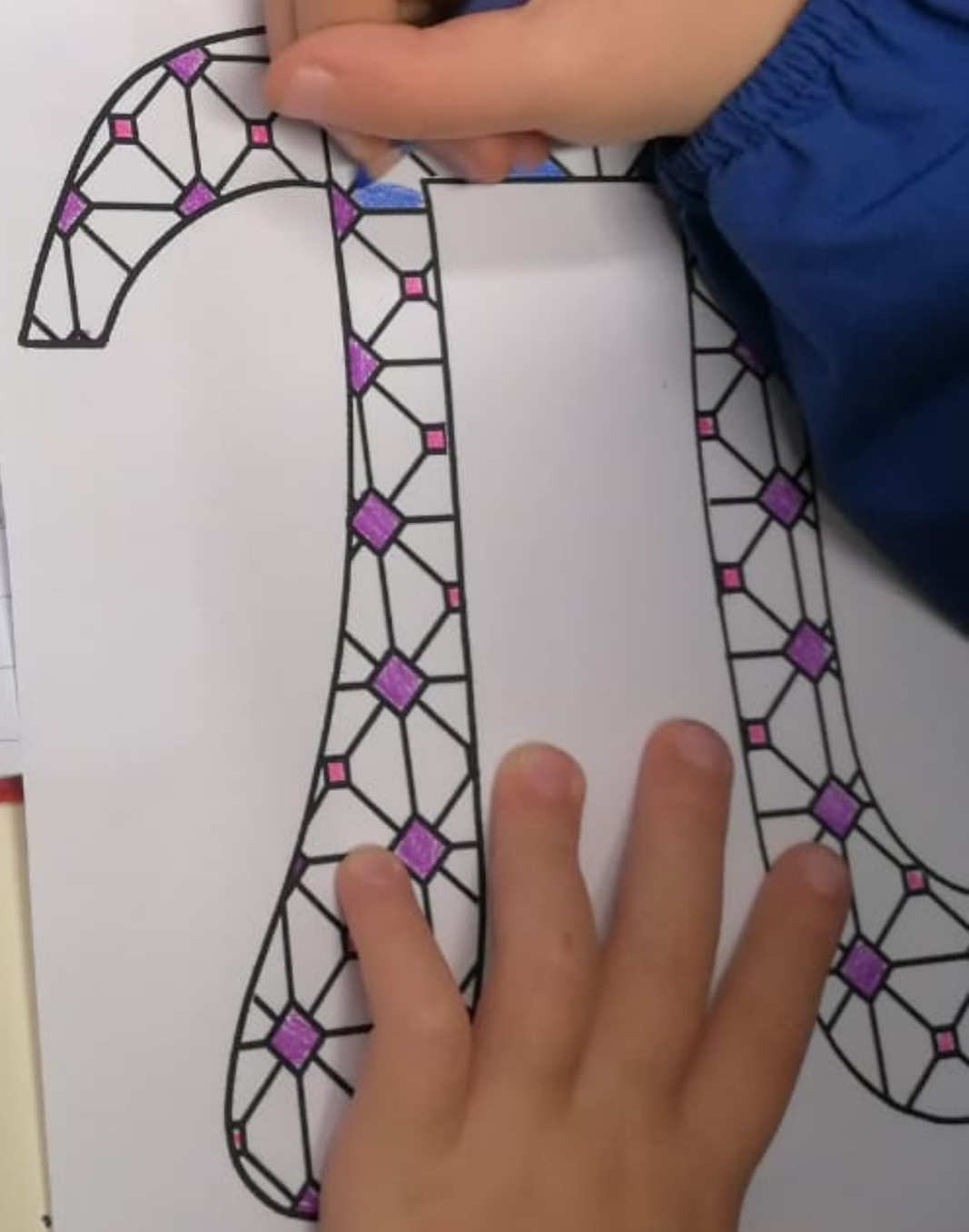

E' stato scoperto dal mat Archimede.

PIXEL PI GRECO

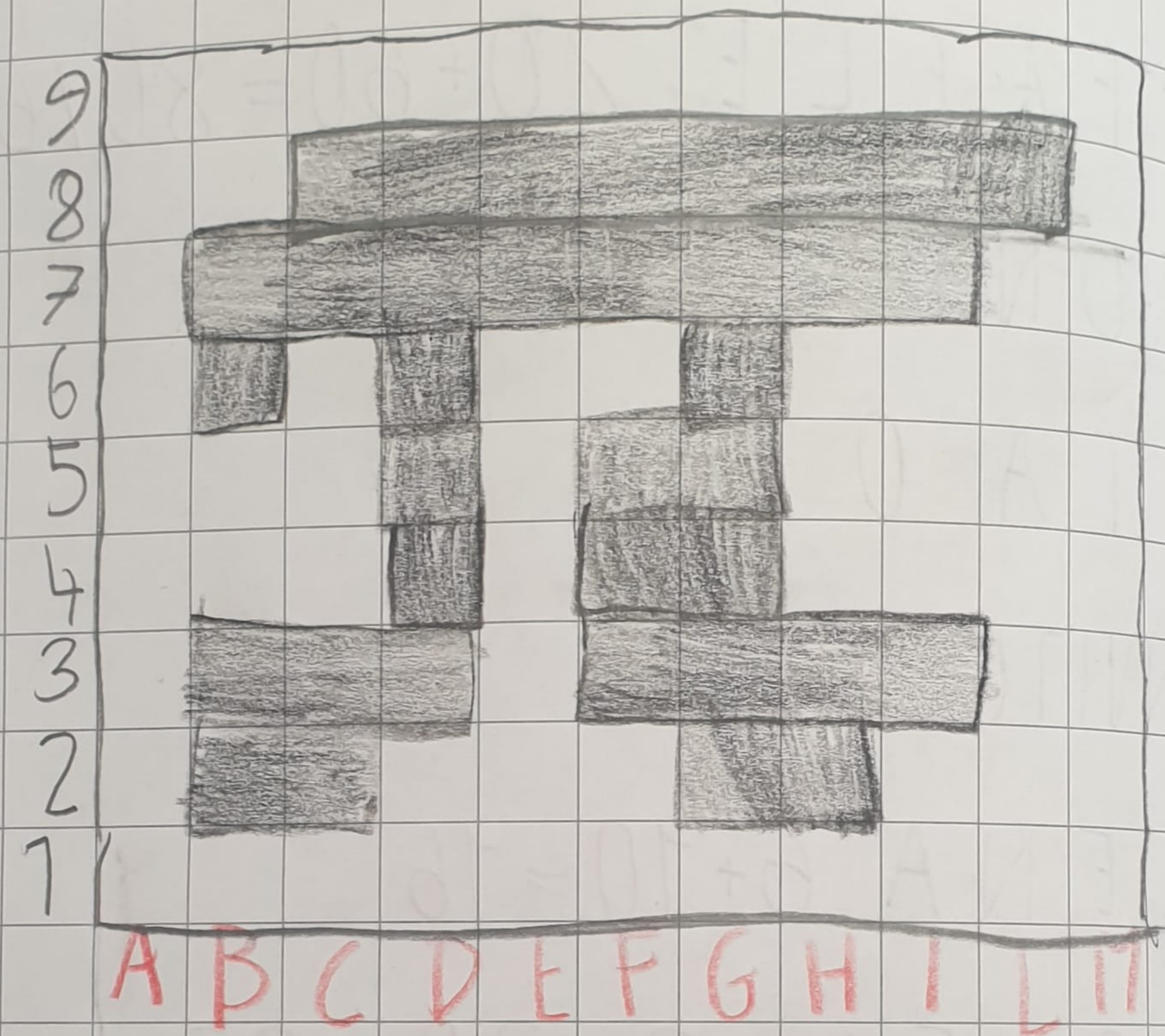

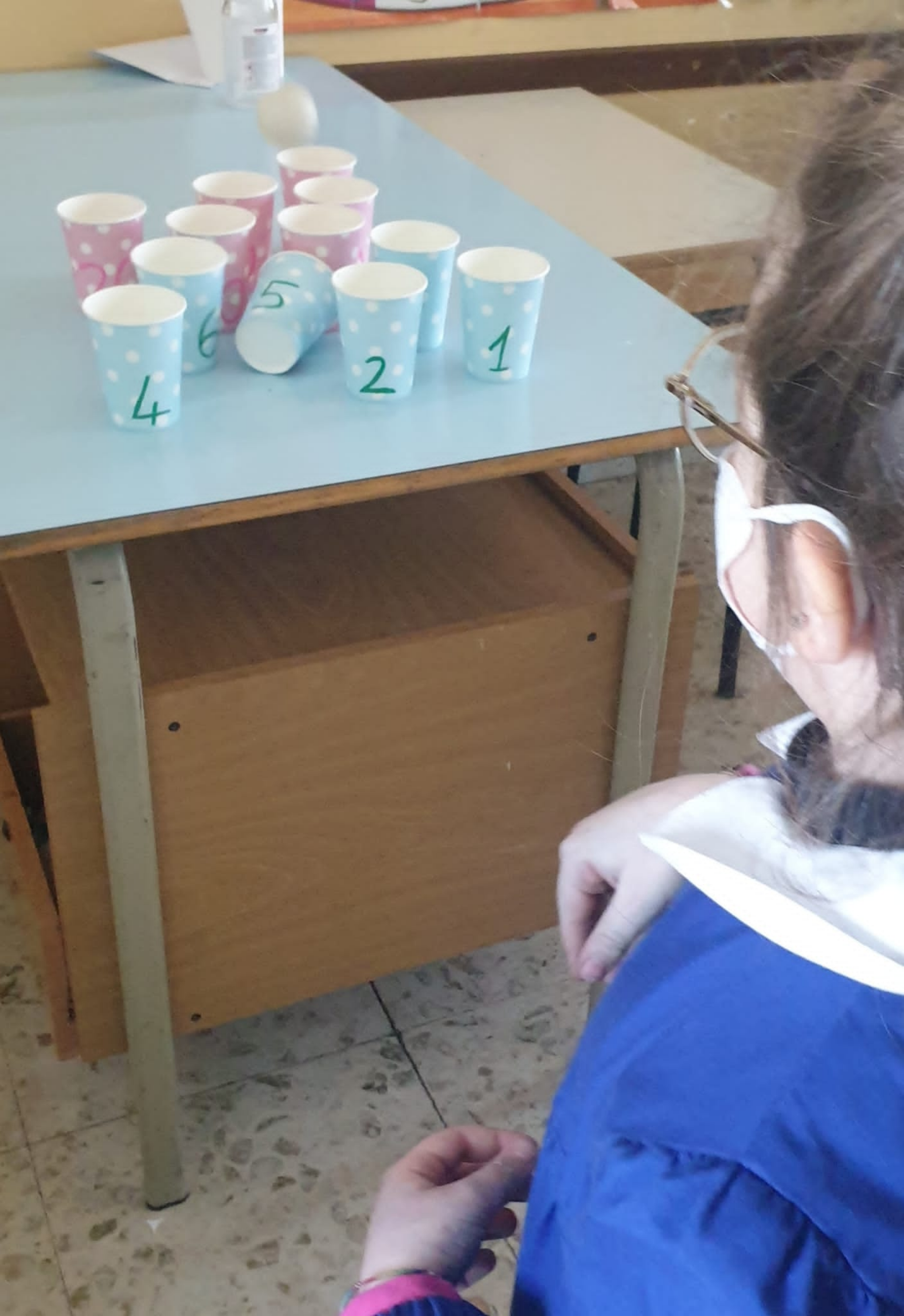
5
6
4
2
1

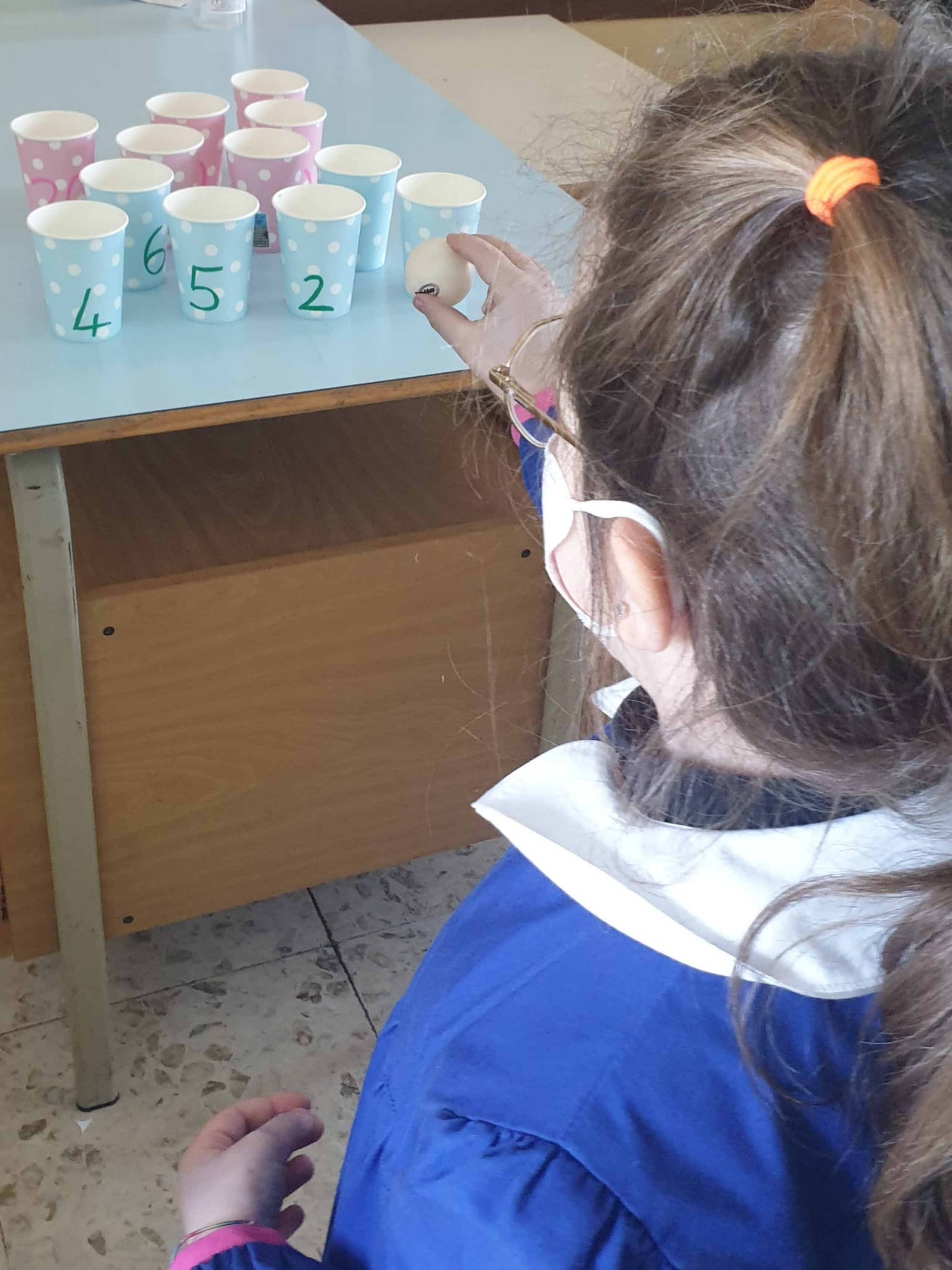
6
5
4
2

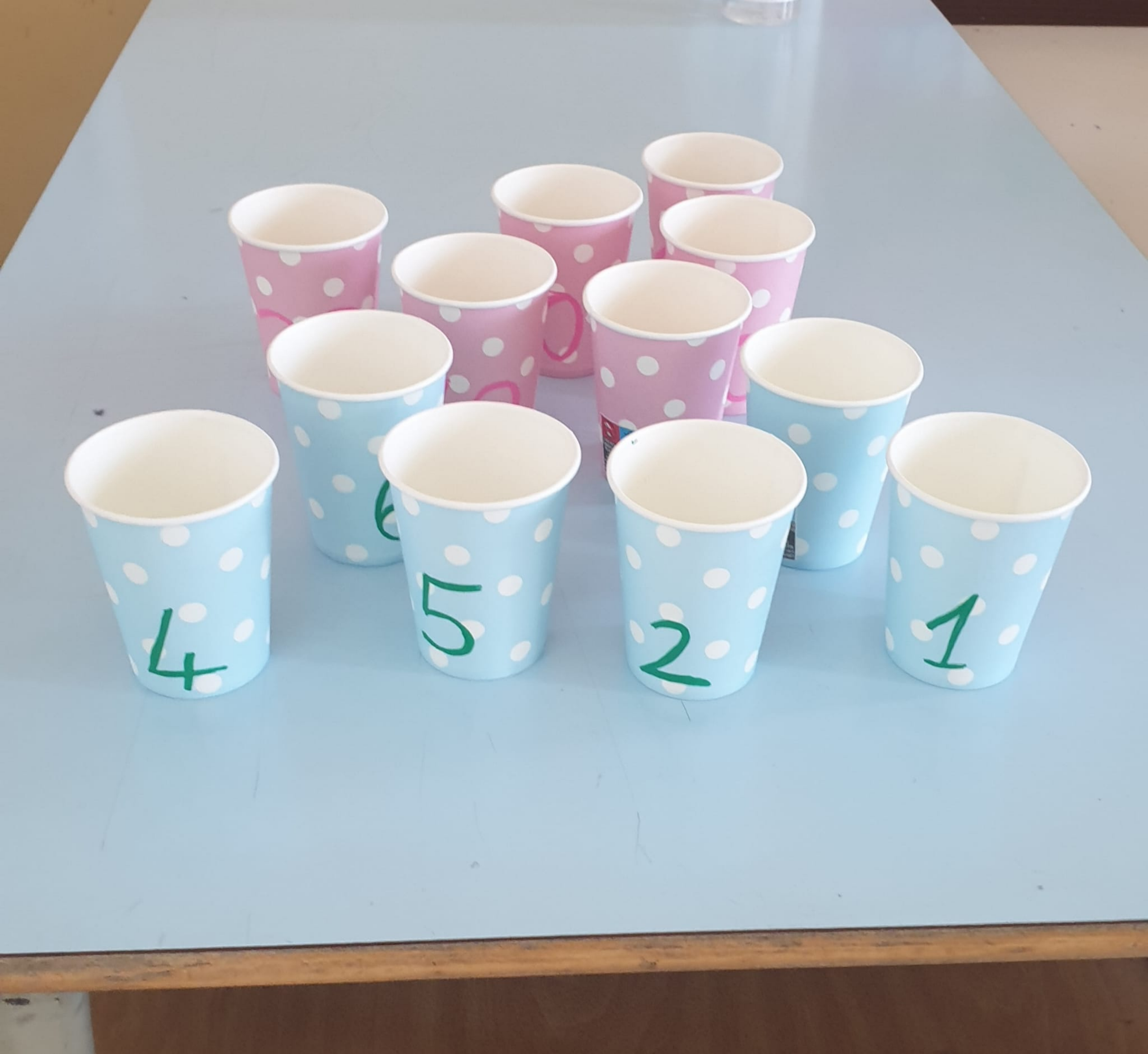
4
5
2
1

ALICE

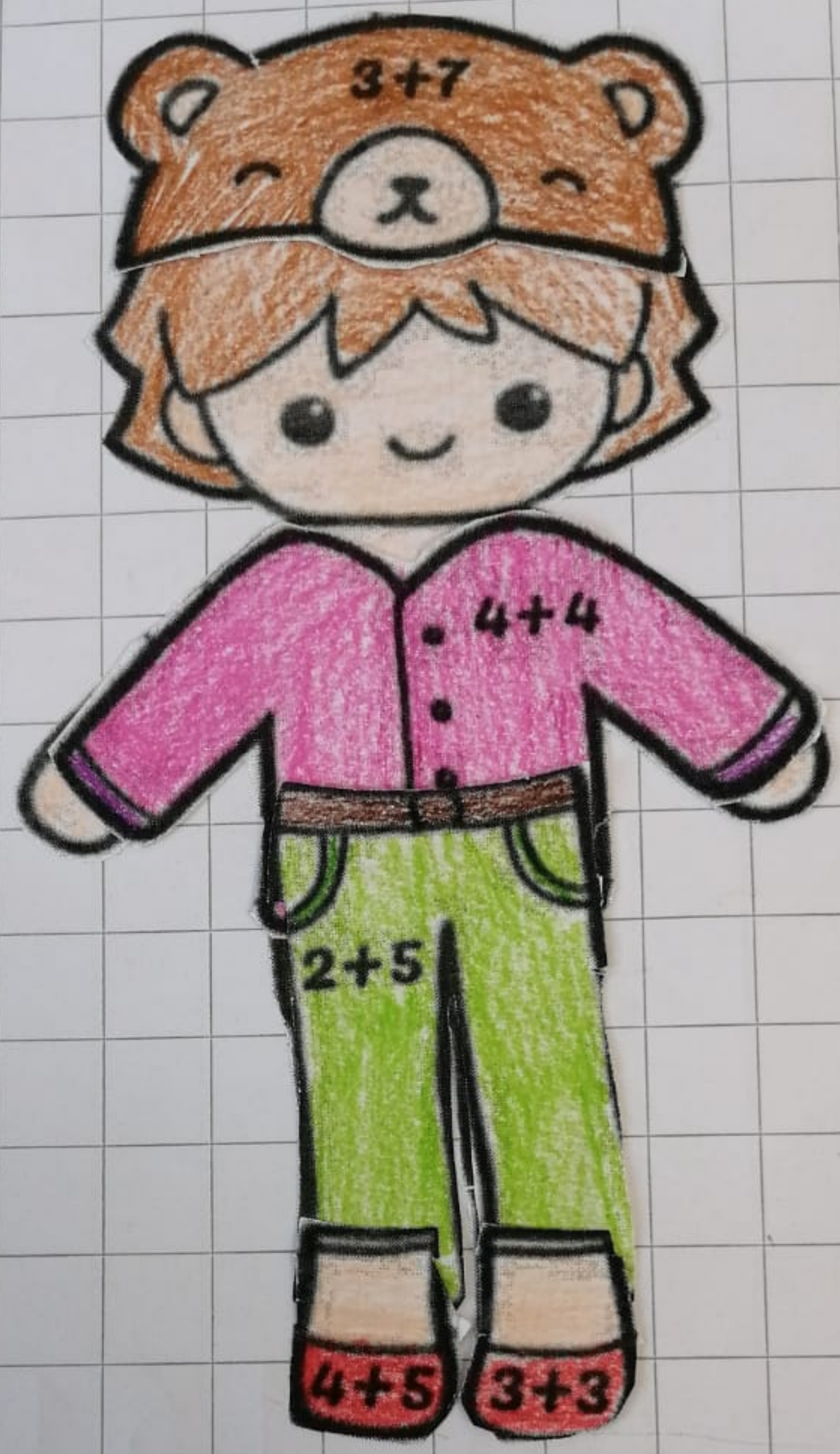

3+7=10 4+4=8 2+5=7

4+5=9 3+3=6

CENTRA IL BICCHIERE

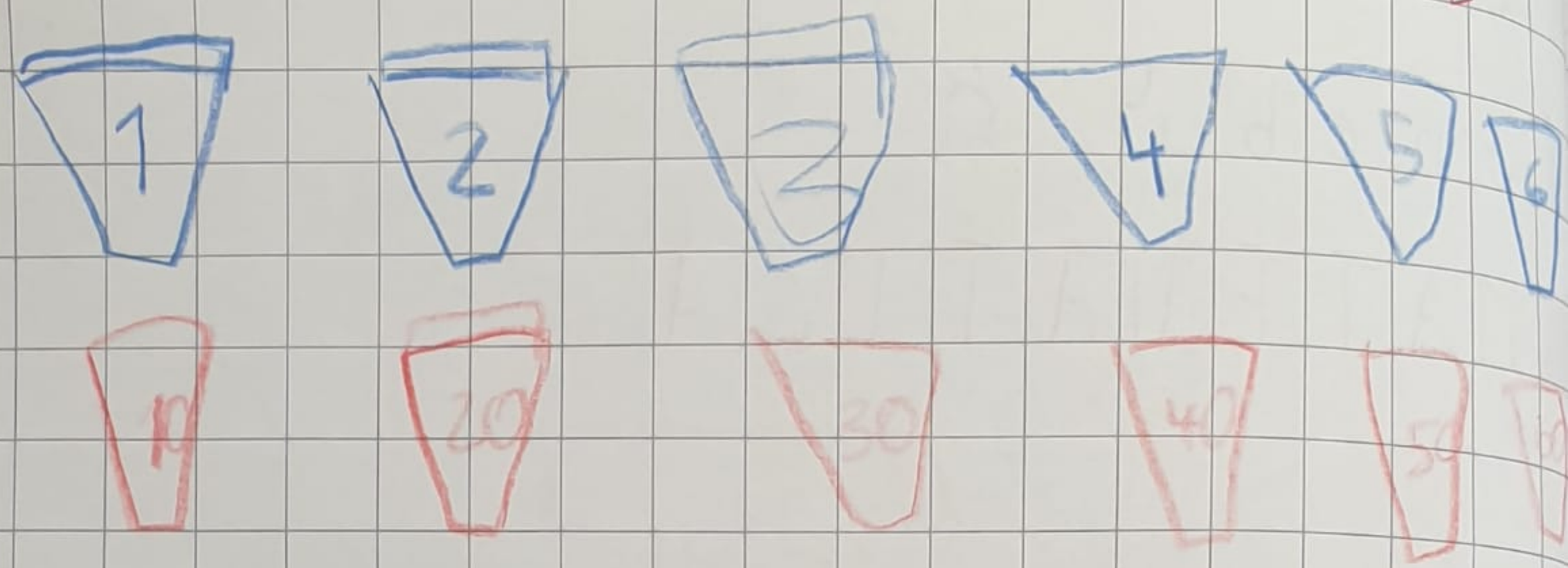

OGNUNO DI NOI PUO' 5 LANC
CON LA PALLINA CHI OTTERRA
PUNTEGGIO PIU' ALTO?

SARA 6

MIRIANA 5

MICHELE 2

VITO 0

ANDREA 2+20+2=24

SIMONE 20+60=80/0

MAROUEN 2+10 = 12

Terlizzi 14 marzo 2022

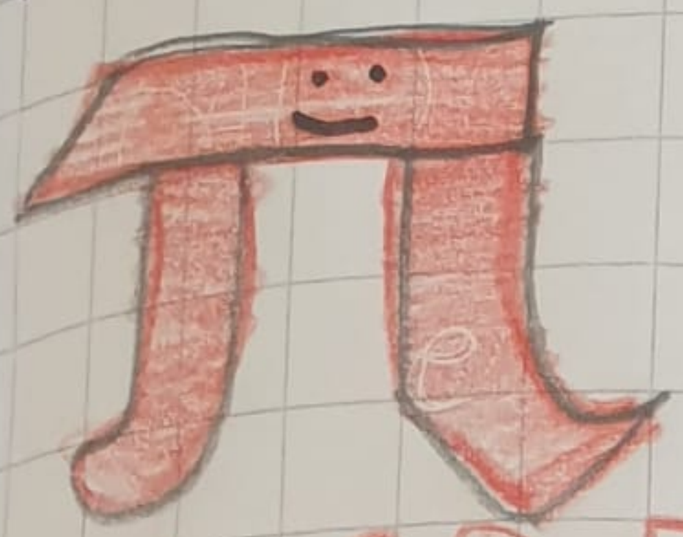

PI GRECO DAY

14 MARZO

GIORNATA DELLA MATEMATICA

π π π π π π π π π π

GABRIELE TEMO

RAFFAELE 20+60=80/6+30=36=116

ANTONIO 50

GRETA 0

GIANVITO 40

MILENA 6+10=16

GABRIEL 2+20=22

REBECCA 4

MARIAROSARIA 2

ANGELA 2

SOFIA 0

GABRIELE A 4